ΜΑΘΗΜΑΤΙΚΑ - ΩΡΑ

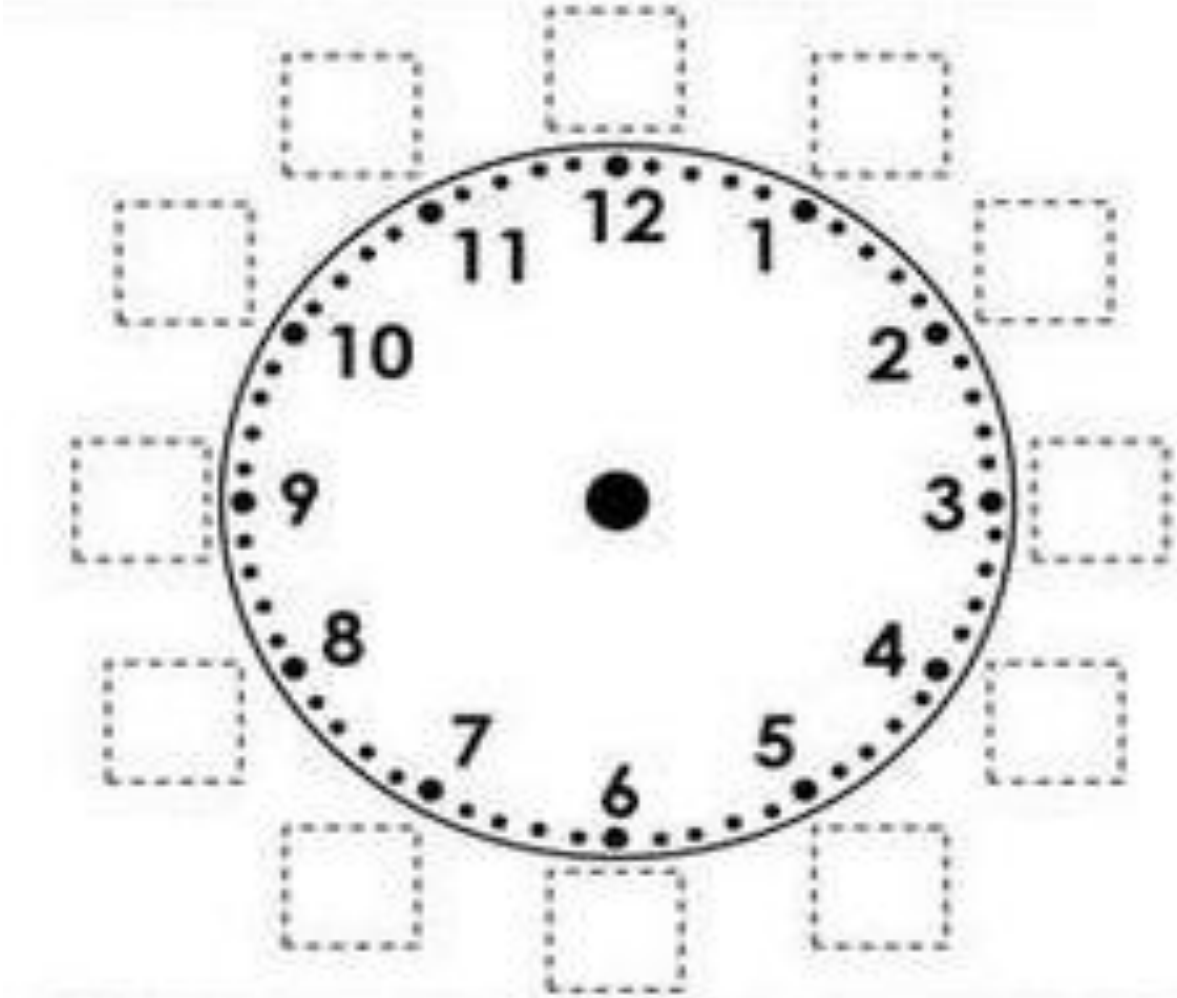

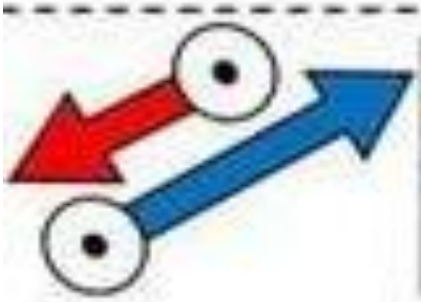

Τοποθέτησε τους αριθμούς που αντιστοιχούν στα λεπτά στη σωστή θέση και βάλε τους δείκτες με διπλόκαρφο στο παρακάτω ρολόι :

05	55	50	40	45	35
25	30	20	00	10	15

1. Κάνε τη σωστή αντιστοίχιση όπως το παράδειγμα

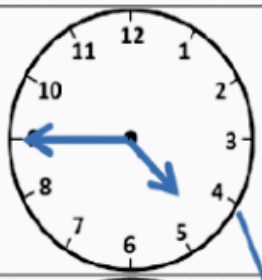	5 και τέταρτο	5:15
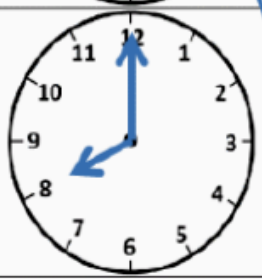	3 ακριβώς	4:45
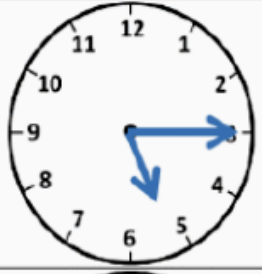	5 παρά τέταρτο	3:00
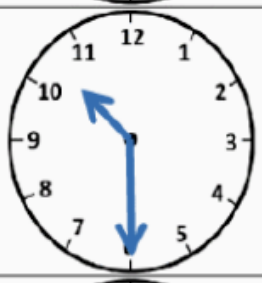	8 ακριβώς	10:30
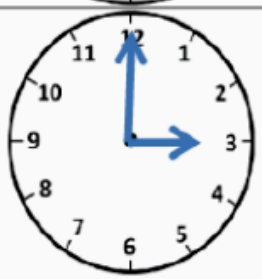	10 και μισή	8:00

1. Κάνε τη σωστή αντιστοίχιση όπως το παράδειγμα

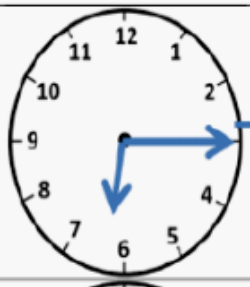	6 και τέταρτο	1:45
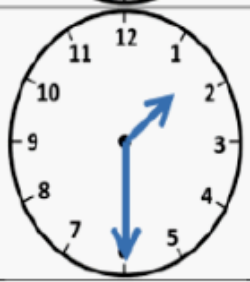	2 σκριβώς	6:15
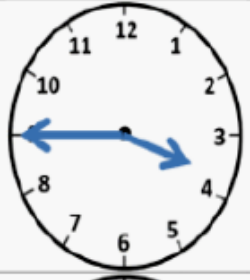	2 παρά τέταρτο	1:30
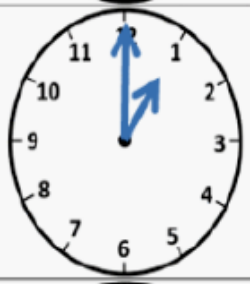	4 παρά τέταρτο	1:00
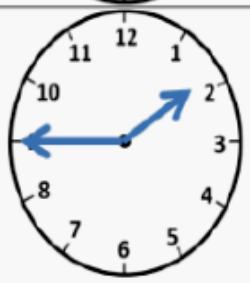	1 και μισή	3:45

1. Σχεδίασε τους δείκτες στα ρολόγια για να δείχνουν τη σωστή ώρα

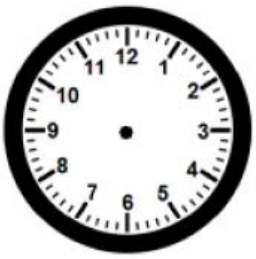

1:05

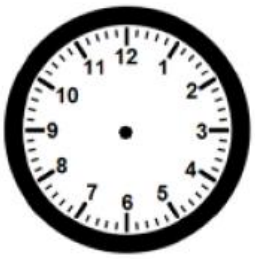

2:10

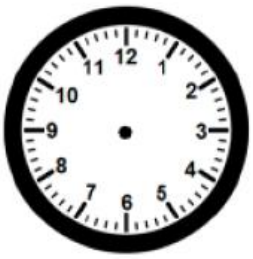

3:15

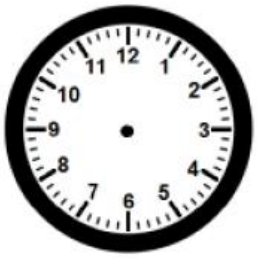

4:20

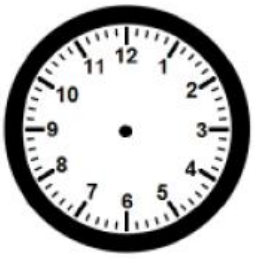

5:25

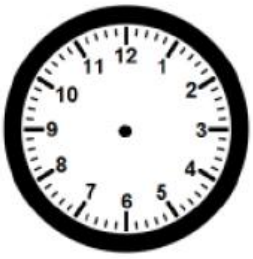

6:30

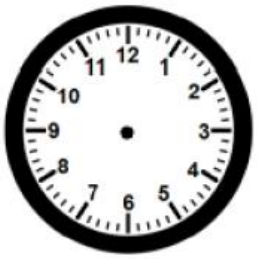

7:25

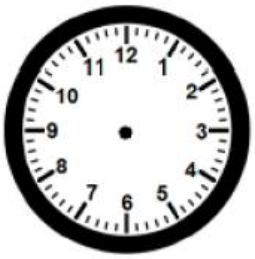

7:35

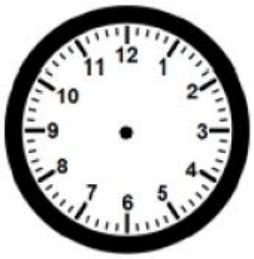

8:40

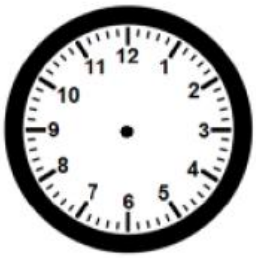

4:50

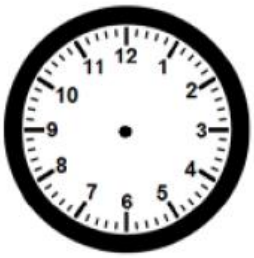

9:45

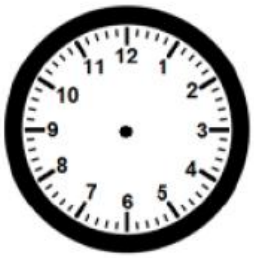

6:20

1. Σχεδίασε τους δείκτες στα ρολόγια για να δείχνουν τη σωστή ώρα

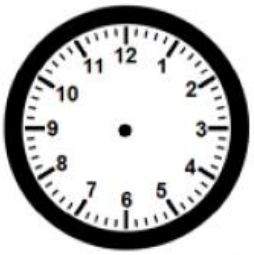

1:20

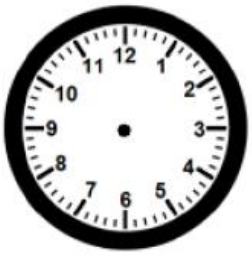

2:25

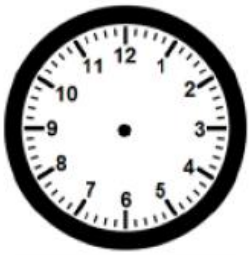

3:30

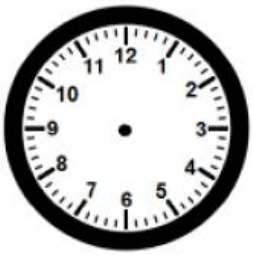

4:35

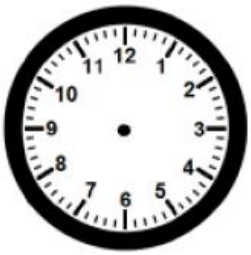

5:40

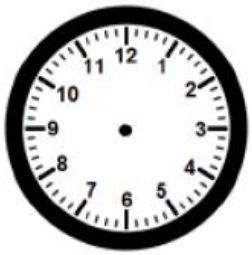

6:45

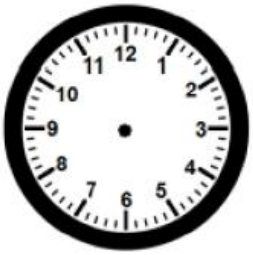

7:50

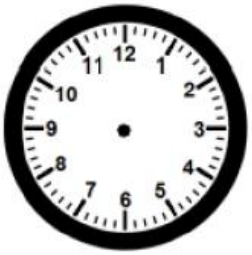

8:55

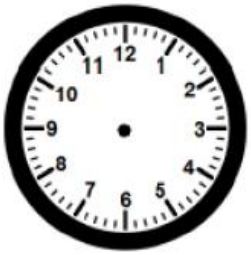

9:10

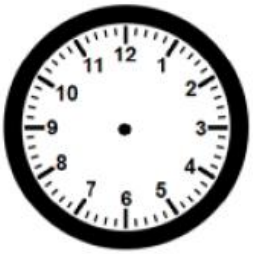

10:15

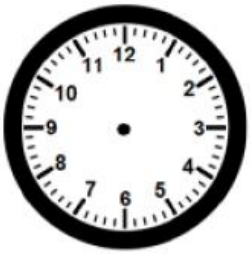

11:20

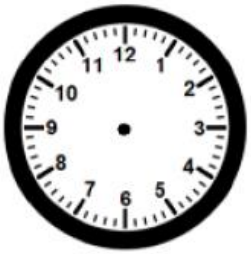

12:25

1. Τι ώρα είναι; Γράψε κάτω από κάθε ρολόι την ώρα

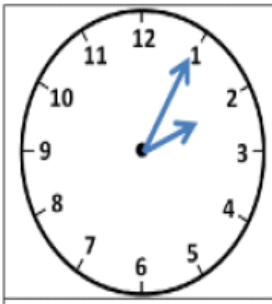	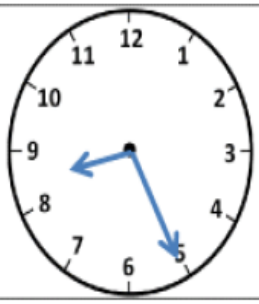	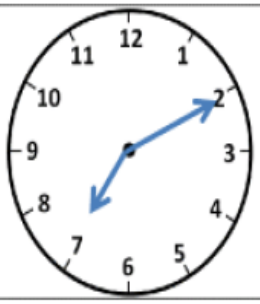	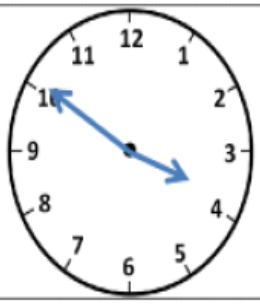
2:05			
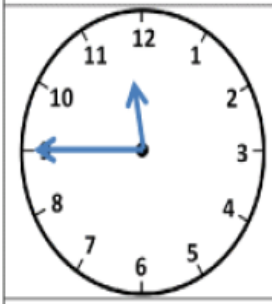	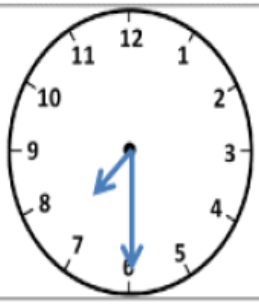	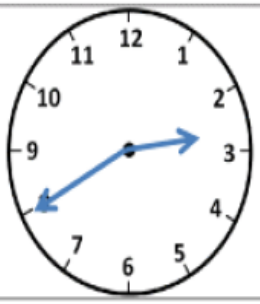	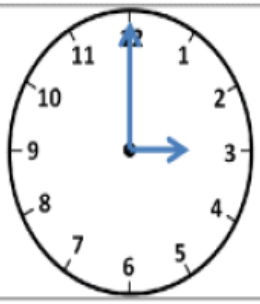
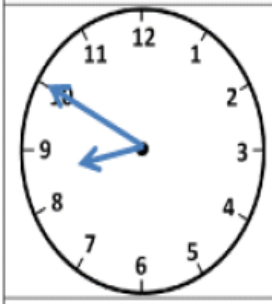	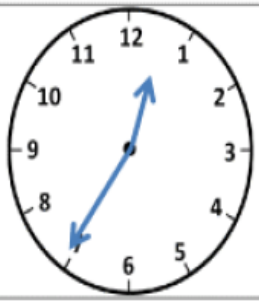	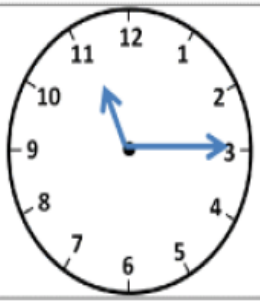	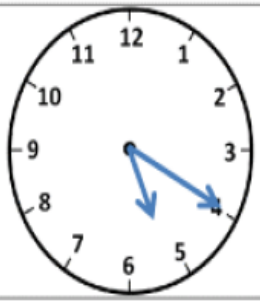
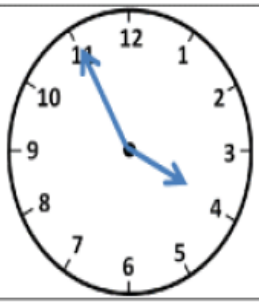	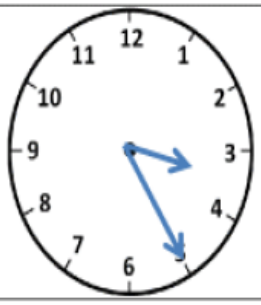	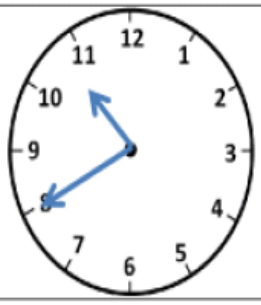	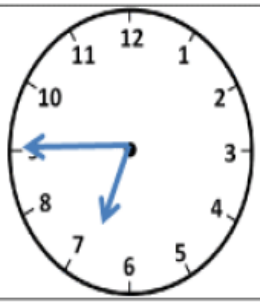